Sada diagramů č. 27a - Zadání 25. 5. 2017 / Kontrola 1. 6. 2017

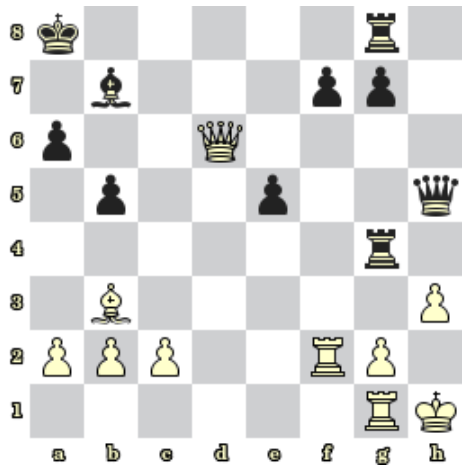

*1)

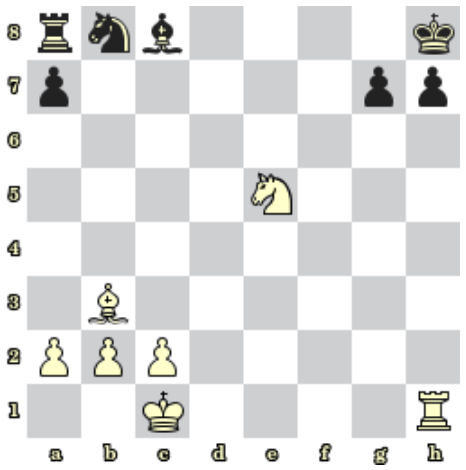

Černý na tahu dá mat 1. tahem (1443)*

*2)

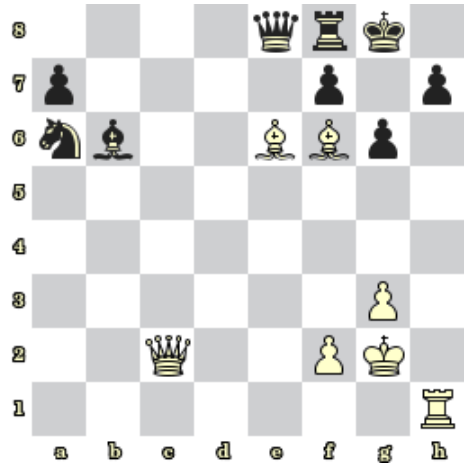

Bílý na tahu dá mat 1. tahem (1444)*

*3)

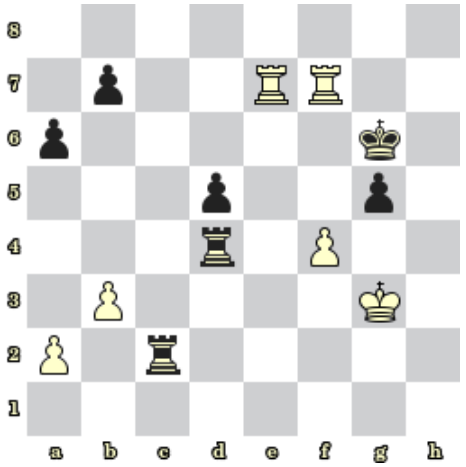

Bílý na tahu dá mat 2. tahem (1445)*

*4)

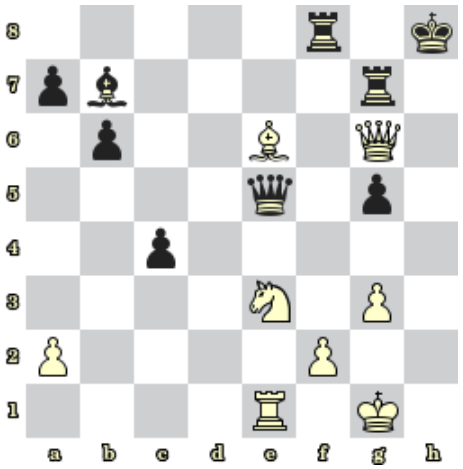

Bílý na tahu dá mat 2. tahem (1446)*

*5)

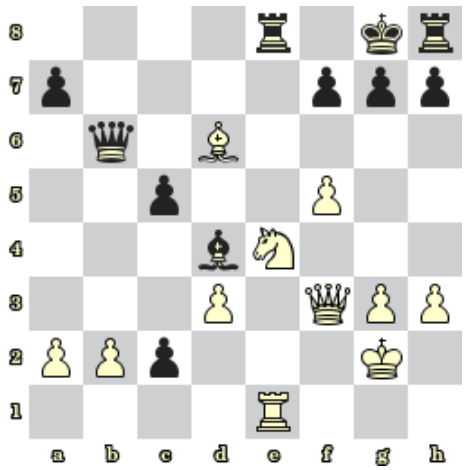

Bílý na tahu dá mat 2. tahem (1447)*

*6)

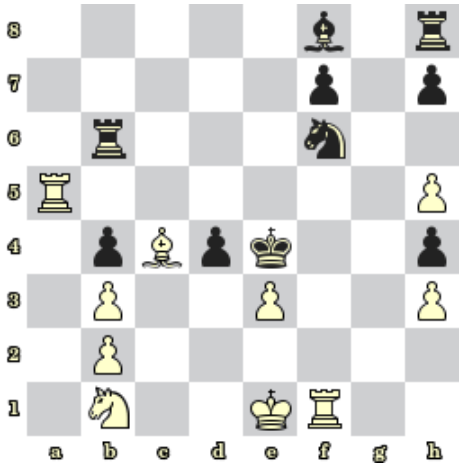

Bílý na tahu dá mat 2. tahem (1448)*

*7)

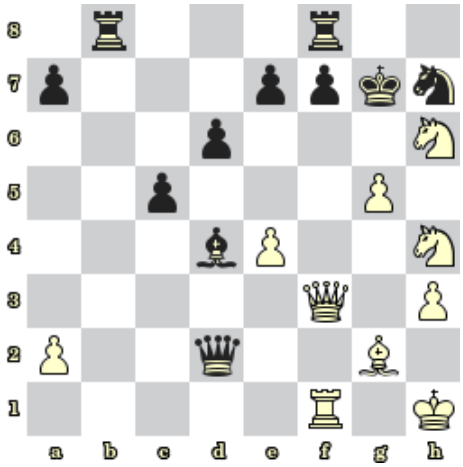

Bílý na tahu dá mat 2. tahem (1449)*

8) Bílý na tahu dá mat 3. tahem (1450)

Bonusové diagramy

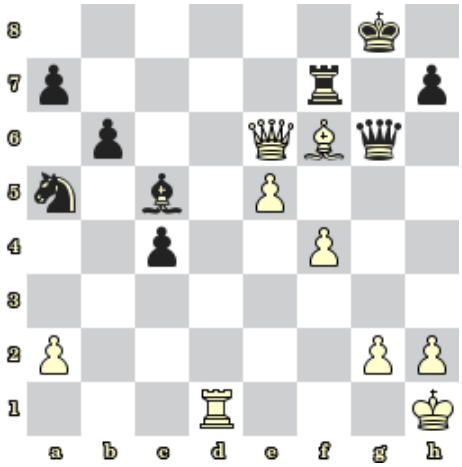

*9)

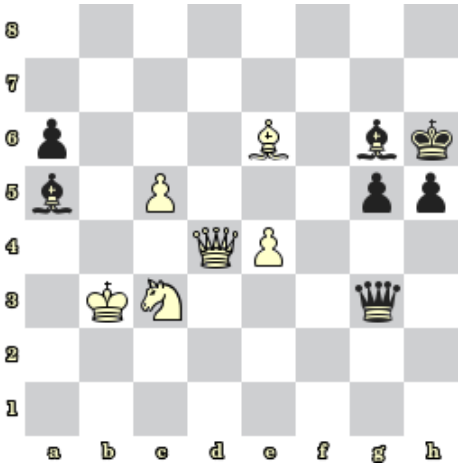

Bílý na tahu dá mat 3. tahem (1451)*

10) Bílý na tahu dá mat 3. tahem (1452)